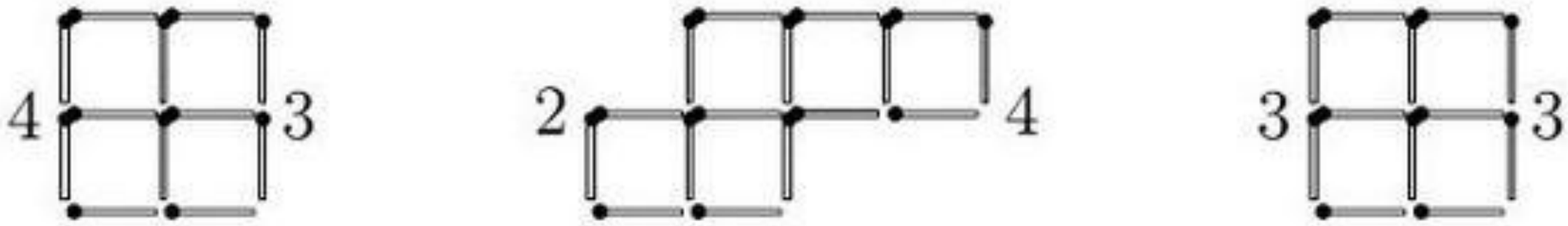

Переложите указанное слева на рисунках число спичек, чтобы получилось указанное справа число квадратов.

middletip03

НА 1-ОЙ КАРТИНКЕ В УБИРАНИИ 4-Х СПИЧЕК
ЕСТЬ СИММЕТРИЯ